Laboratorio di Architetture degli Elaboratori I
Corso di Laurea in Informatica, A.A. 2019-2020
Università degli Studi di Milano

Circuiti combinatori

Esercizio 1

- Si progetti e si implementi in Logisim il circuito di un decodificatore a 2 bit

- Si utilizzi il decodificatore così creato per implementare in Logisim un multiplexer a 4 vie

Esercizio 1

- Si progetti e si implementi in Logisim il circuito di un decodificatore a 2 bit
  Suggerimento: il decodificatore riceve in ingresso una sequenza di 2 bit e attiva in uscita una delle 4 linee, in particolare quella identificata dalla sequenza di bit in ingresso

- Si utilizzi il decodificatore così creato per implementare in Logisim un multiplexer a 4 vie

Esercizio 1

- Si progetti e si implementi in Logisim il circuito di un decodificatore a 2 bit
  Suggerimento: il decodificatore riceve in ingresso una sequenza di 2 bit e attiva in uscita una delle 4 linee, in particolare quella identificata dalla sequenza di bit in ingresso

- Si utilizzi il decodificatore così creato per implementare in Logisim un multiplexer a 4 vie
  Suggerimento: il multiplexer seleziona una delle quattro linee in ingresso e la lascia passare in uscita

Esercizio 1

Tabella di verità del decodificatore a 2 bit

b_1	b_2	y_1	y_2	y_3	y_4
0	0	1	0	0	0
0	1	0	1	0	0
1	0	0	0	1	0
1	1	0	0	0	1

Esercizio 1

Tabella di verità del decodificatore a 2 bit

b_1	b_2	y_1	y_2	y_3	y_4
0	0	1	0	0	0
0	1	0	1	0	0
1	0	0	0	1	0
1	1	0	0	0	1

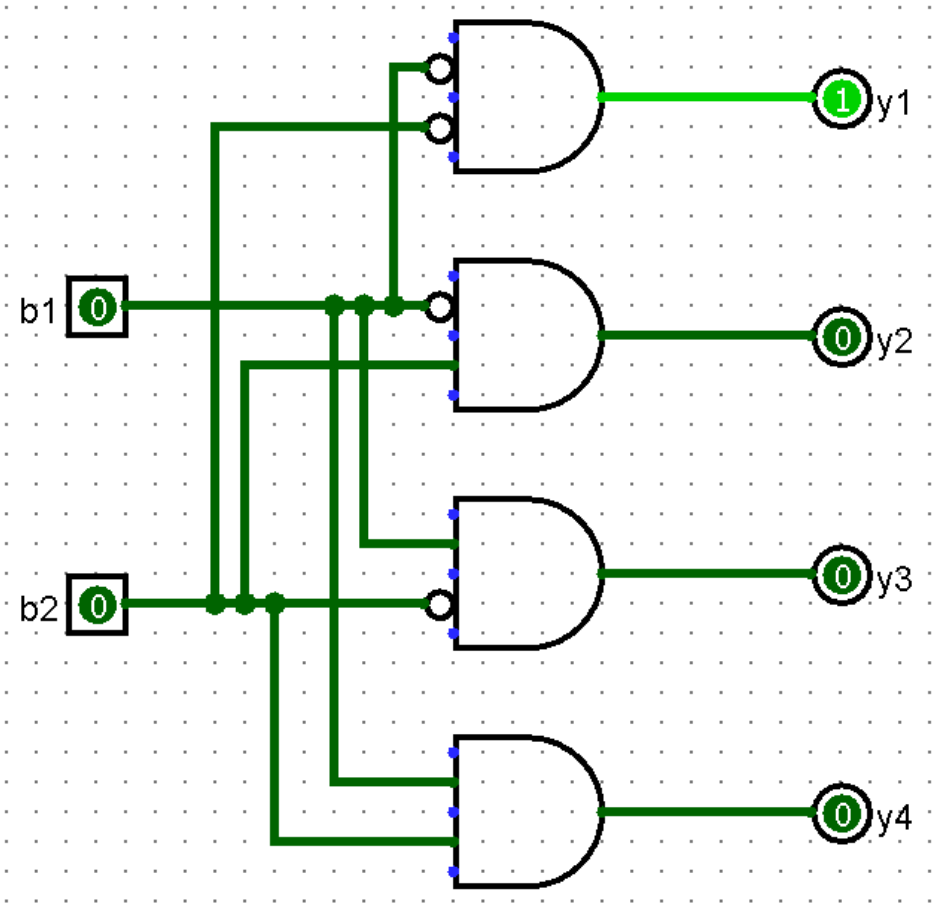

SOP

Esercizio 1

Aggiungiamo il decodificatore a 2 bit creato agli elementi di libreria e utilizziamolo in un altro circuito (workbench)

Rinominazione del nome del circuito

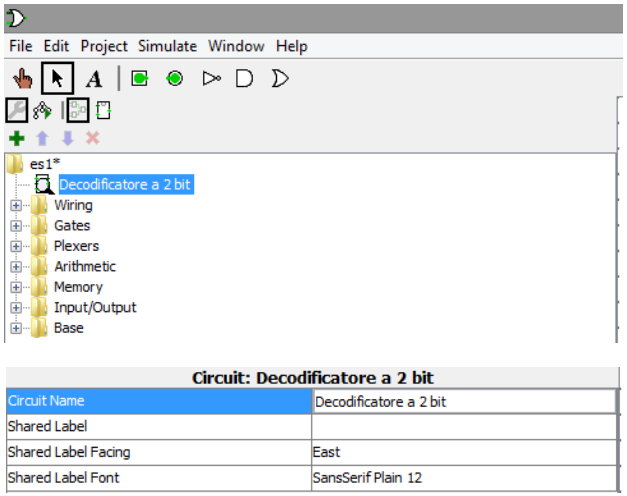

Aggiunta di un circuito al progetto

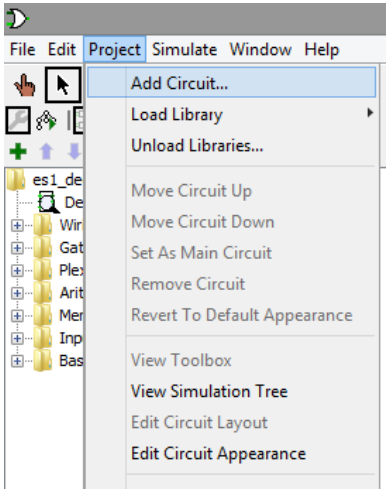

Nome del circuito aggiunto

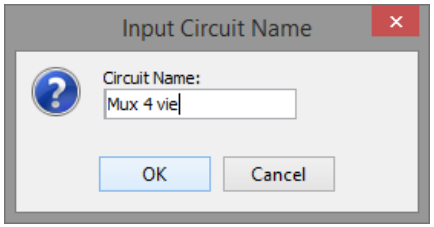

Selezione decodificatore a 2 bit

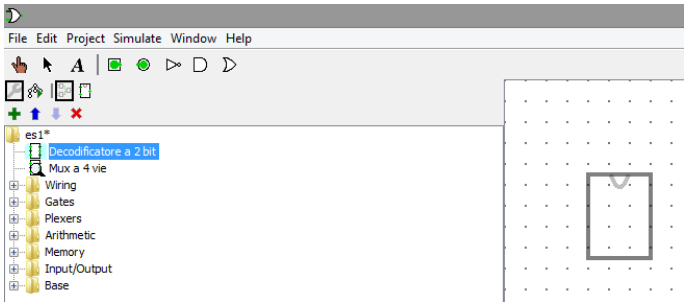

Esercizio 1

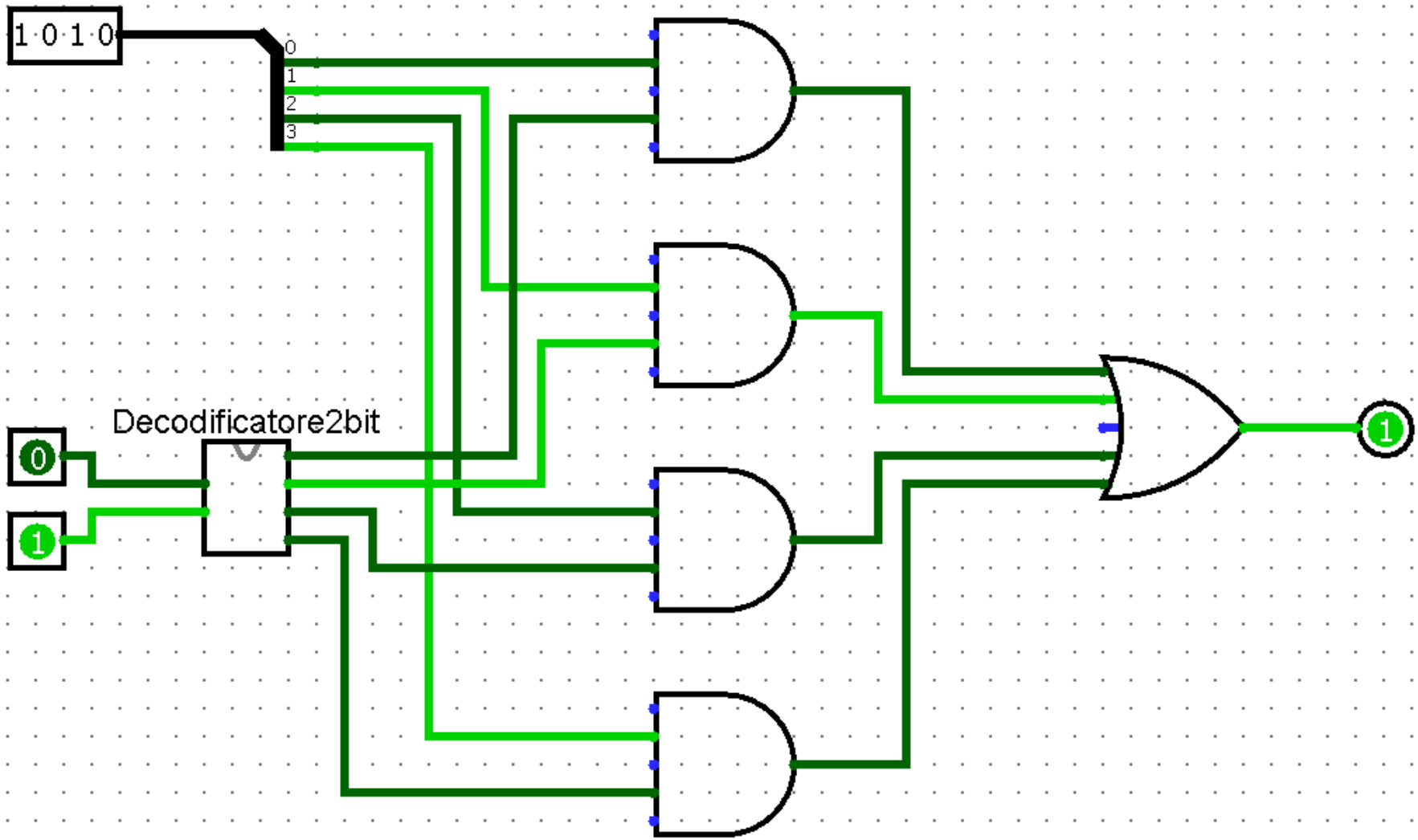

Multiplexer a 4 vie

Esercizio 2

- Si scriva la tabella di verità per un addizionatore ad 1 bit senza riporto (half adder)
- Se ne dia un’implementazione in Logisim e si salvi il circuito

Esercizio 2

- Si scriva la tabella di verità per un addizionatore ad 1 bit senza riporto (half adder)
- Se ne dia un'implementazione in Logisim e si salvi il circuito

Suggerimento: si utilizzi la porta XOR per limitare il numero di porte che compaiono nel circuito

Esercizio 2

Tabella di verità half adder a 1 bit

A	B	S	R
0	0	0	0
0	1	1	0
1	0	1	0
1	1	0	1

Esercizio 2

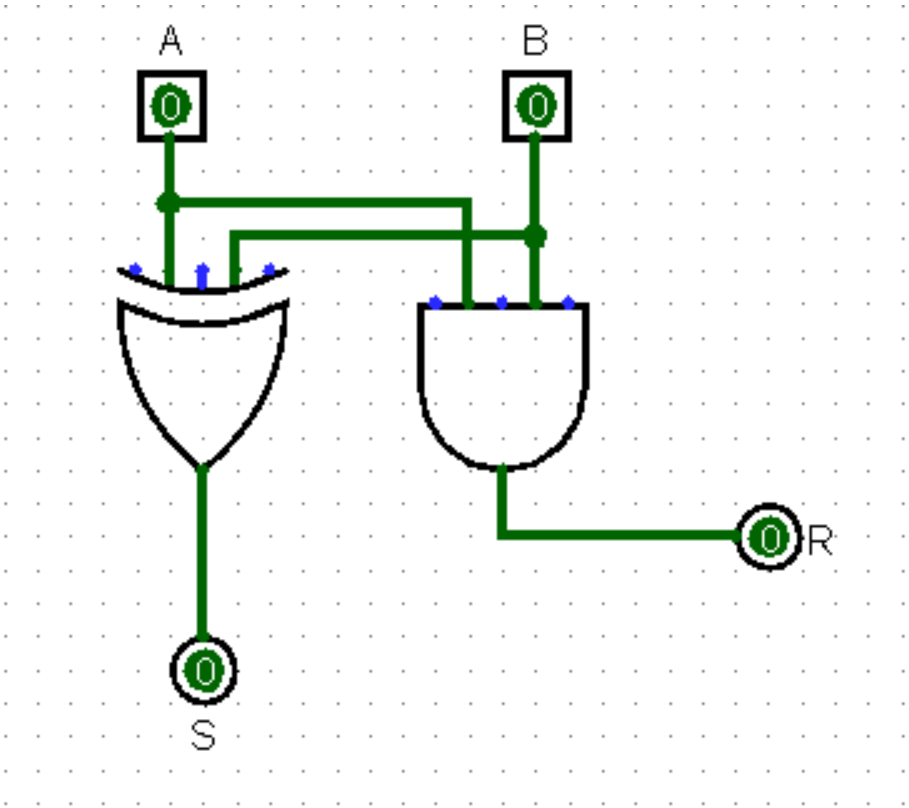

Tabella di verità half adder a 1 bit

A	B	S	R
0	0	0	0
0	1	1	0
1	0	1	0
1	1	0	1

Esercizio 3

- Si scriva la tabella di verità per un addizionatore ad 1 bit con riporto in ingresso (Full Adder)
- Se ne dia un’implementazione in Logisim basata su SOP e si salvi il circuito
- Si fornisca poi una versione semplificata utilizzando il circuito Half Adder precedentemente creato

Esercizio 3

Tabella di verità

R_{in}	A	B	S	R_{out}
0	0	0	0	0
0	0	1	1	0
0	1	0	1	0
0	1	1	0	1
1	0	0	1	0
1	0	1	0	1
1	1	0	0	1
1	1	1	1	1

Esercizio 3

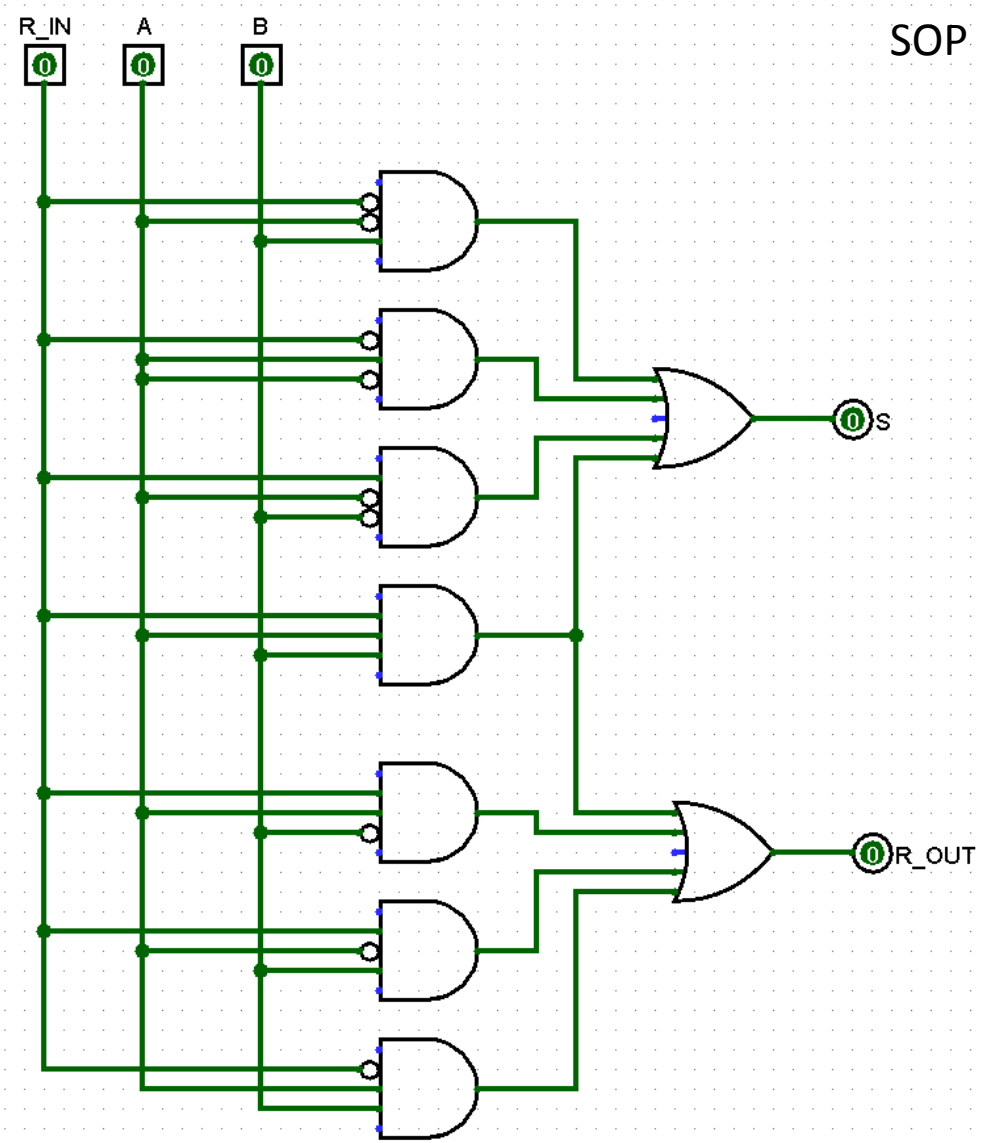

Tabella di verità

R_{in}	A	B	S	R_{out}
0	0	0	0	0
0	0	1	1	0
0	1	0	1	0
0	1	1	0	1
1	0	0	1	0
1	0	1	0	1
1	1	0	0	1
1	1	1	1	1

Esercizio 3

Tabella di verità

R_{in}	A	B	S	R_{out}
0	0	0	0	0
0	0	1	1	0
0	1	0	1	0
0	1	1	0	1
1	0	0	1	0
1	0	1	0	1
1	1	0	0	1
1	1	1	1	1

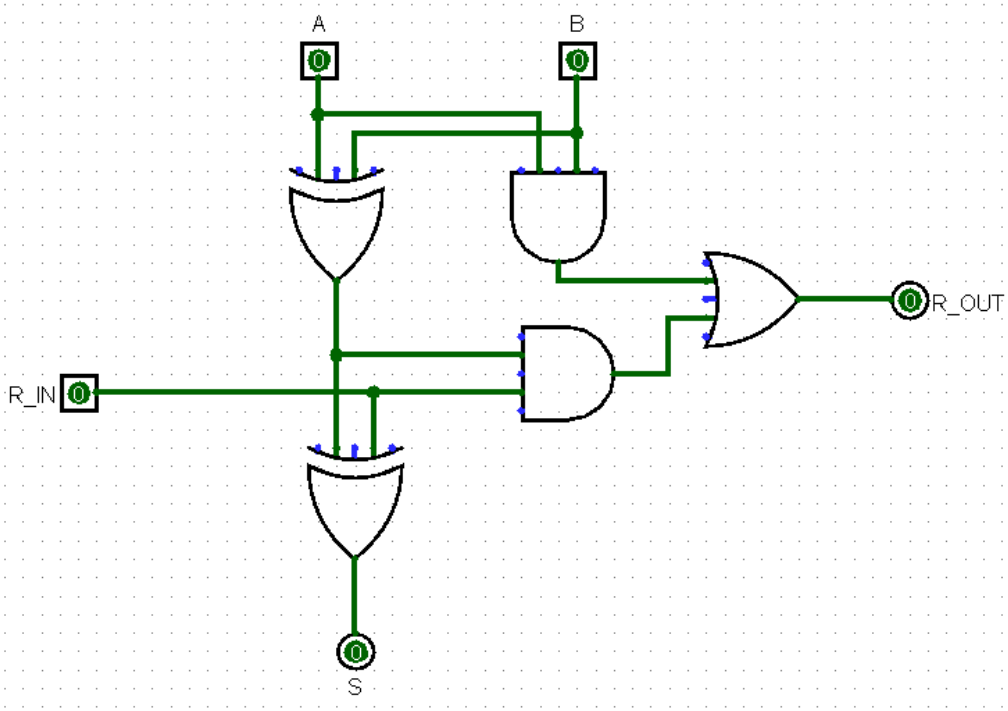

Circuito semplificato

Esercizio 3

Tabella di verità

R_{in}	A	B	S	R_{out}
0	0	0	0	0
0	0	1	1	0
0	1	0	1	0
0	1	1	0	1
1	0	0	1	0
1	0	1	0	1
1	1	0	0	1
1	1	1	1	1

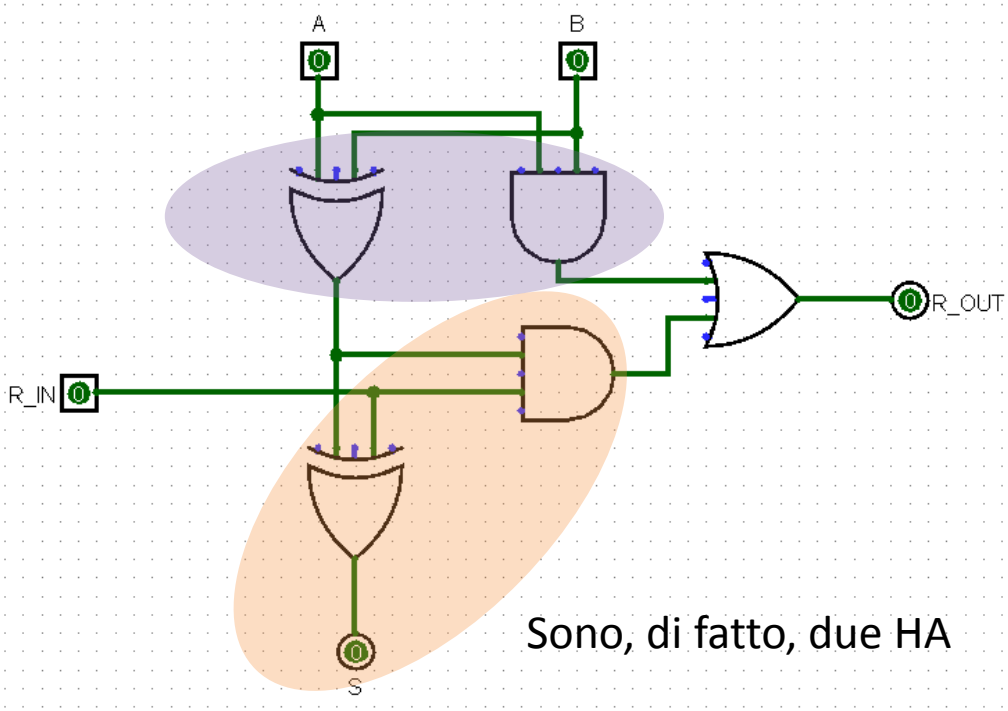

Circuito semplificato

Sono, di fatto, due HA

Esercizio 3

Creare un circuito HA da poter utilizzare come componente in altri circuiti

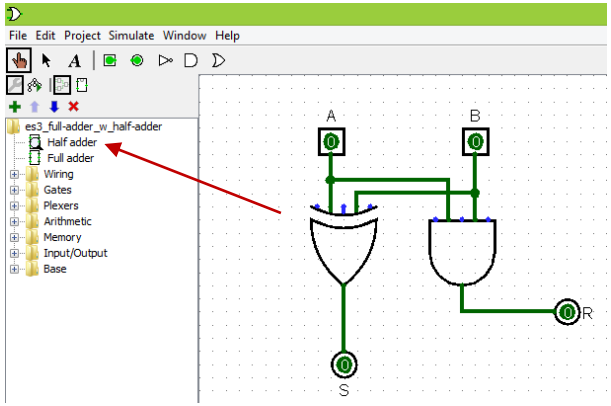

Editare il layout della rappresentazione astratta del circuito

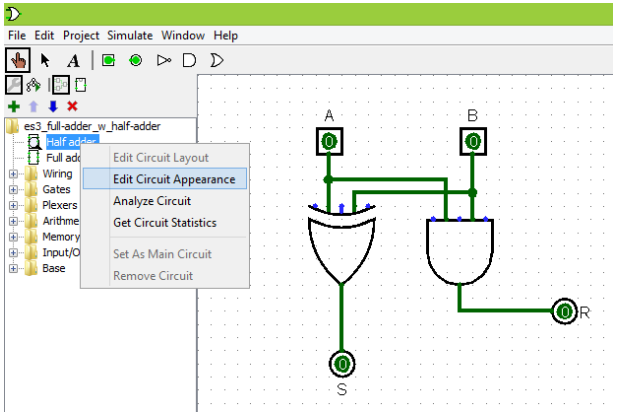

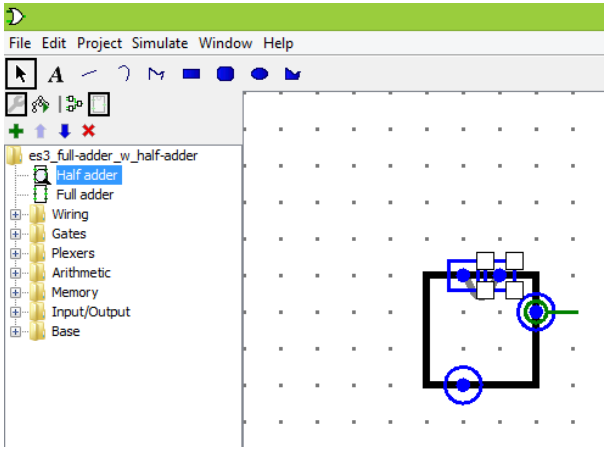

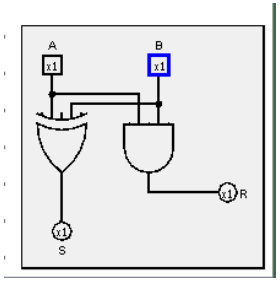

Esercizio 3

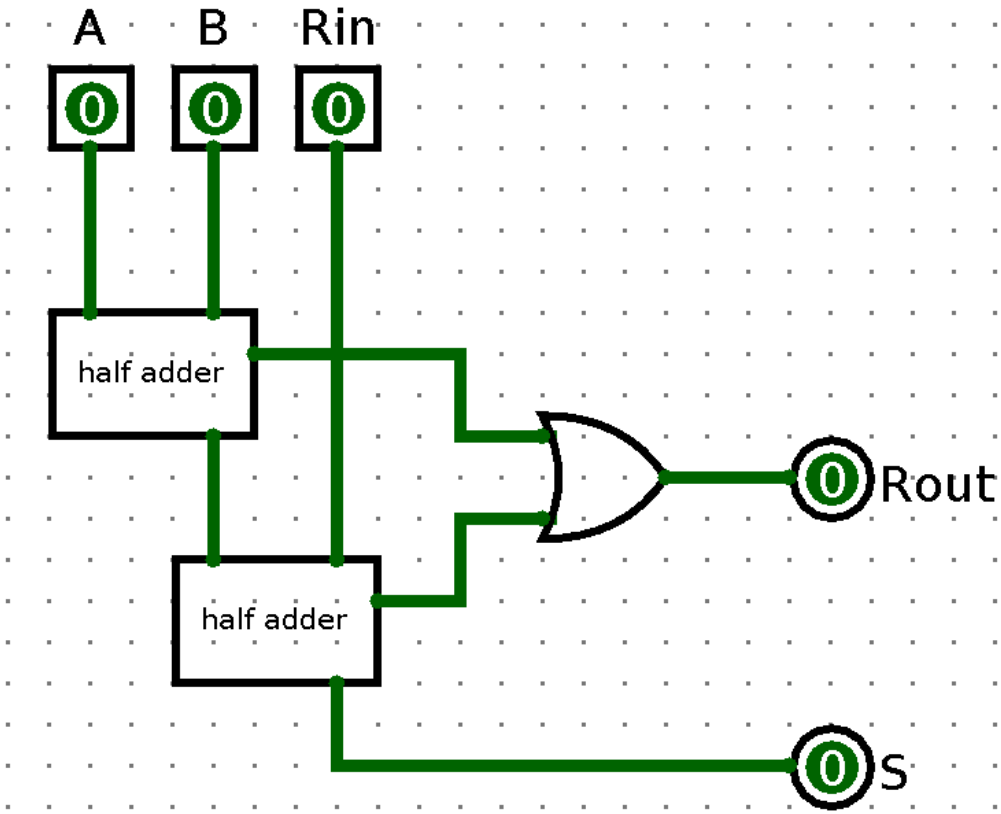

Circuito con Half Adder in cui compare la loro rappresentazione astratta

R_{in}	A	B	S	R_{out}
0	0	0	0	0
0	0	1	1	0
0	1	0	1	0
0	1	1	0	1
1	0	0	1	0
1	0	1	0	1
1	1	0	0	1
1	1	1	1	1

Esercizio 3

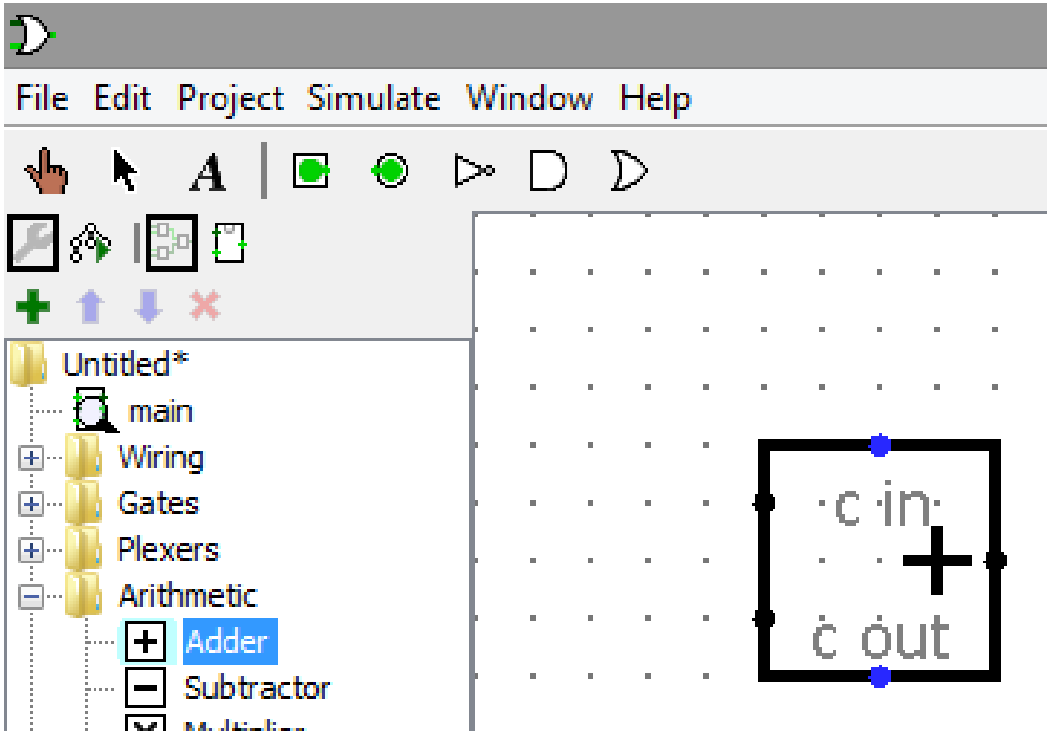

In Logisim, Full Adder corrisponde al modulo Adder

Esercizio 4

- Si utilizzino il circuito Half Adder precedentemente sviluppato e il modulo Adder per realizzare un addizionatore a 4 bit in Logisim

- Si analizzi il cammino critico del circuito così implementato (per l'uscita somma e per l'uscita riporto)

Esercizio 4

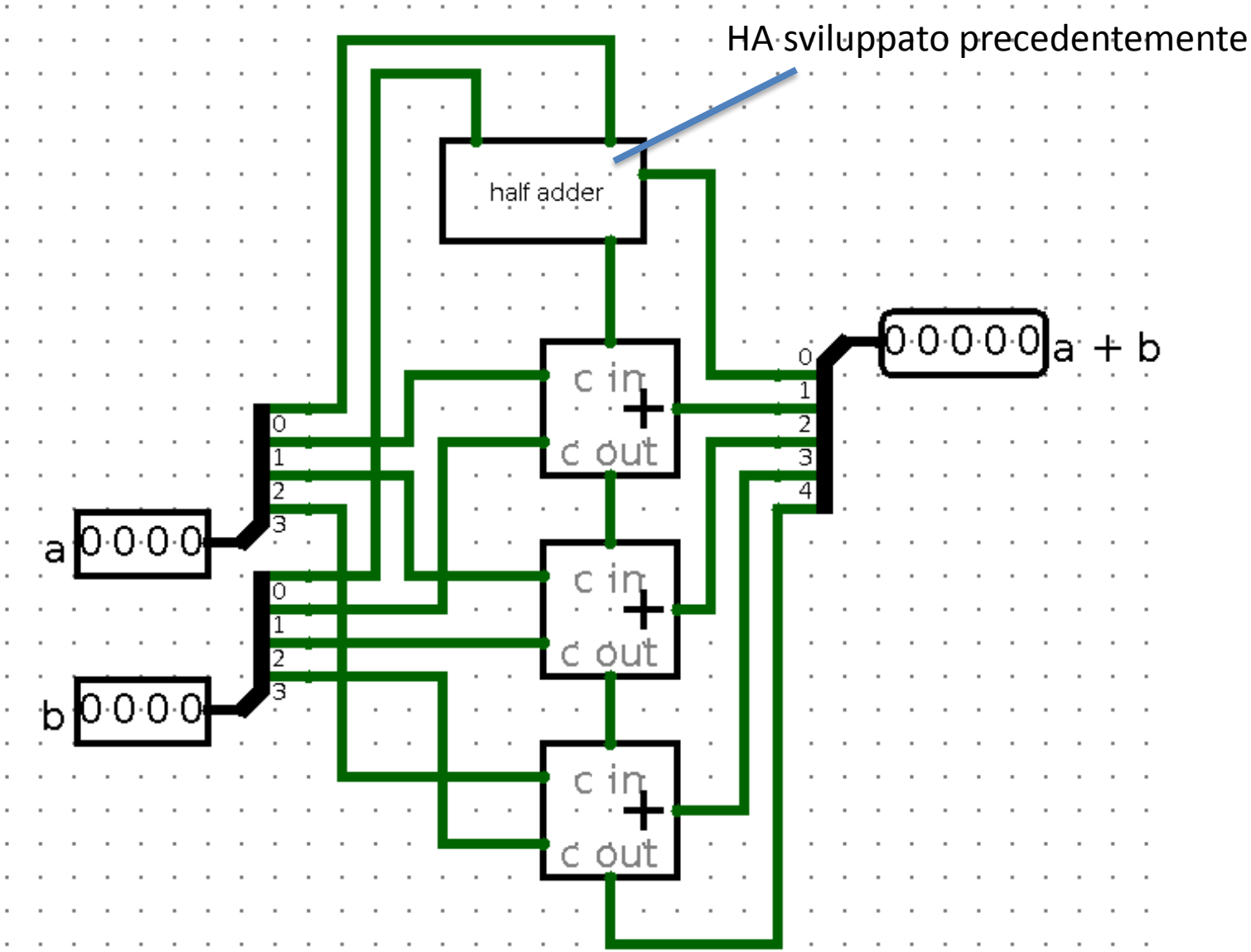
HA sviluppato precedentemente
half adder
c in
c out
c in
c out
c in
c out
a
0000
b
0000
0
1
2
3
0
1
2
3
0
1
2
3
4
00000
a + b

Esercizio 4

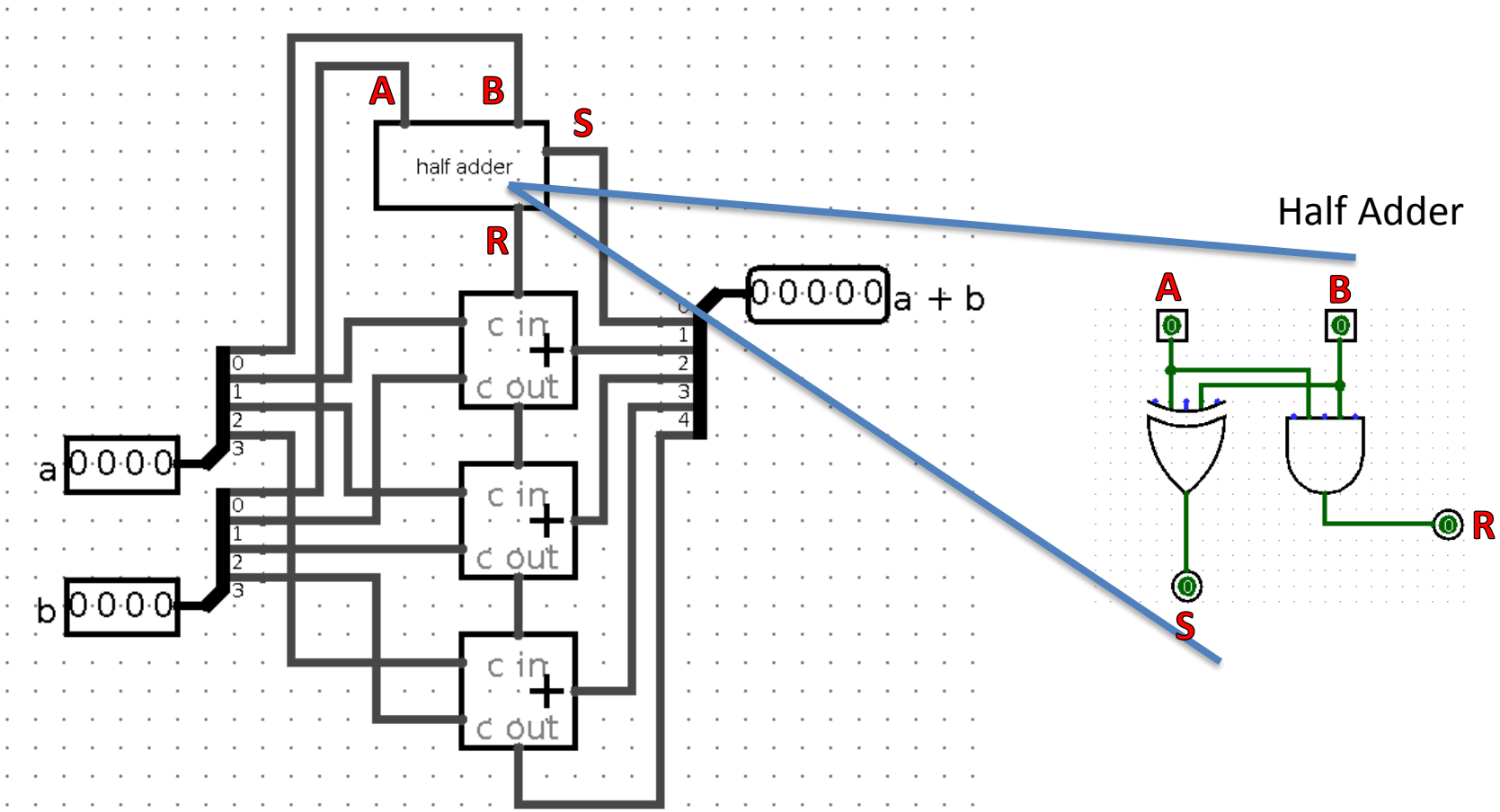
A
B
S
half adder
R
c in
c out
c in
c out
c in
c out
a
0000
b
0000
00000
a + b
Half Adder
A
B
R
S

Esercizio 4

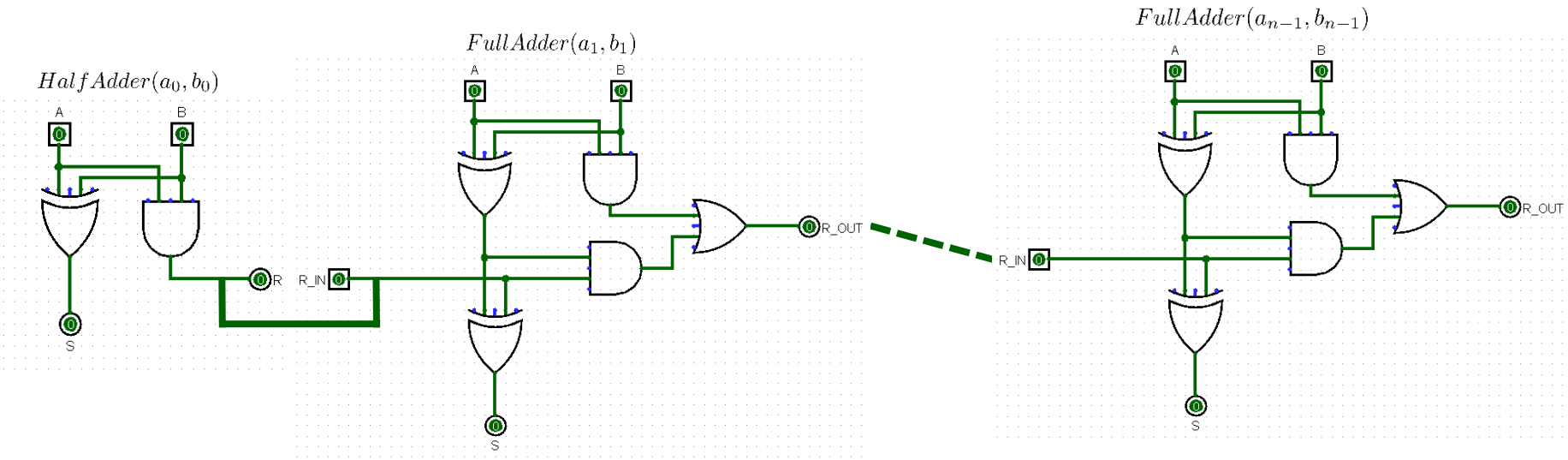

- Cammino critico ⓧ = segnale disponibile dopo x hop

Esercizio 4

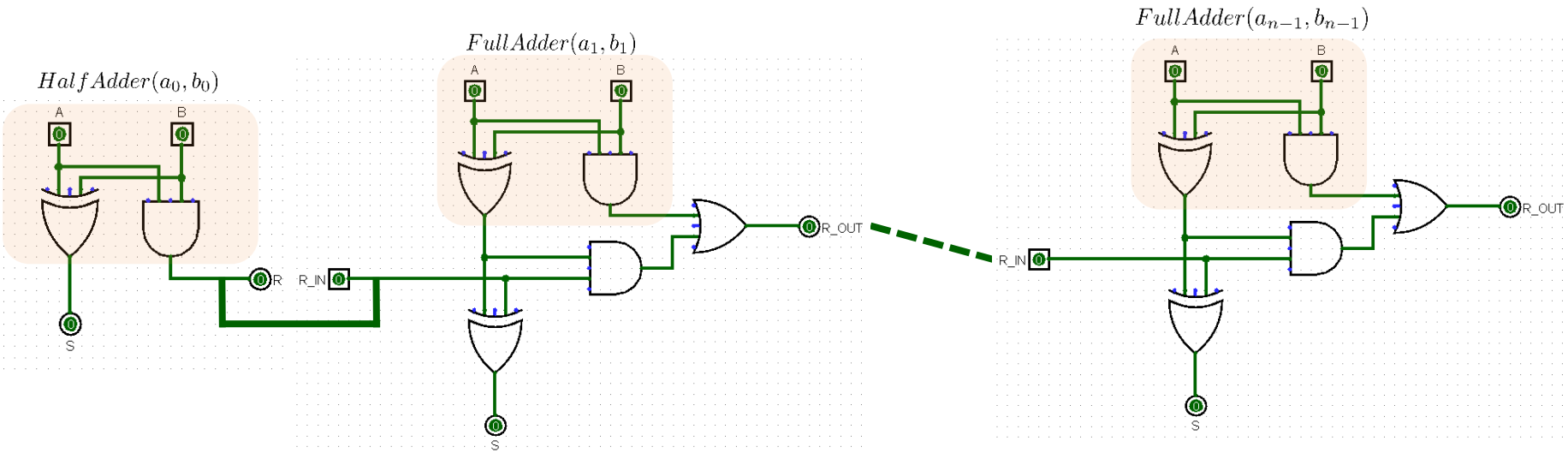

- Cammino critico ⓧ = segnale disponibile dopo x hop

- 1° livello di porte (e 1° riporto) (1) 1

Esercizio 4

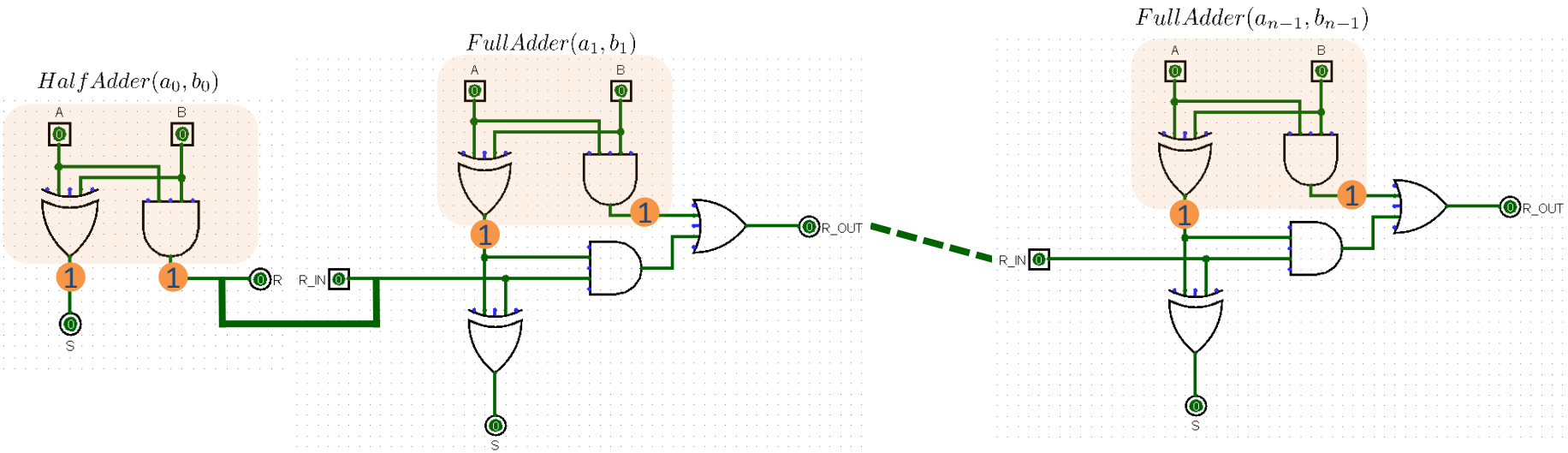

- Cammino critico ⓧ = segnale disponibile dopo x hop

- 1° livello di porte (e 1° riporto) (1) 1

Esercizio 4

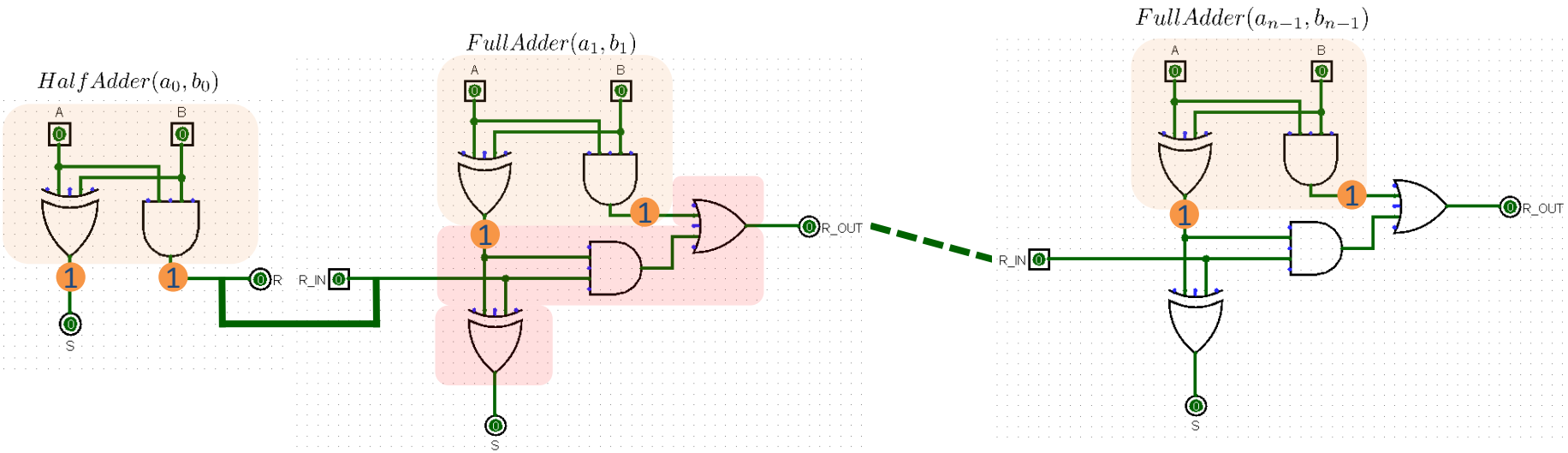

- Cammino critico ⓧ = segnale disponibile dopo x hop

- 1° livello di porte (e 1° riporto) (1) 1
- 2° riporto (+2) 2 3

Esercizio 4

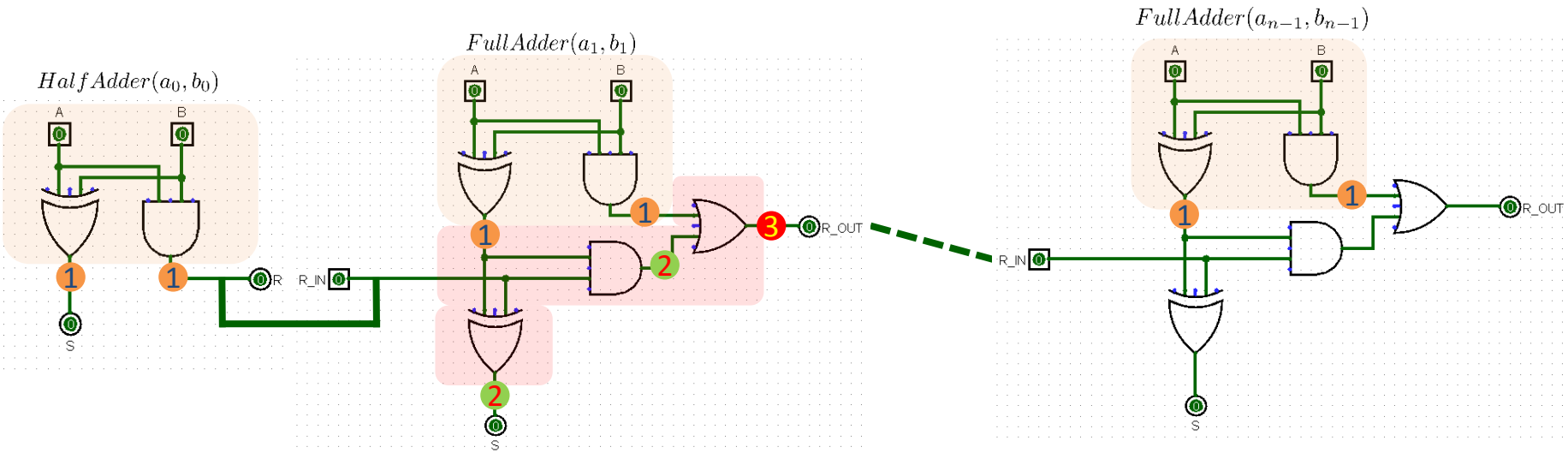

- Cammino critico ⓧ = segnale disponibile dopo x hop

- 1° livello di porte (e 1° riporto) (1) 1
- 2° riporto (+2) 2 3

Esercizio 4

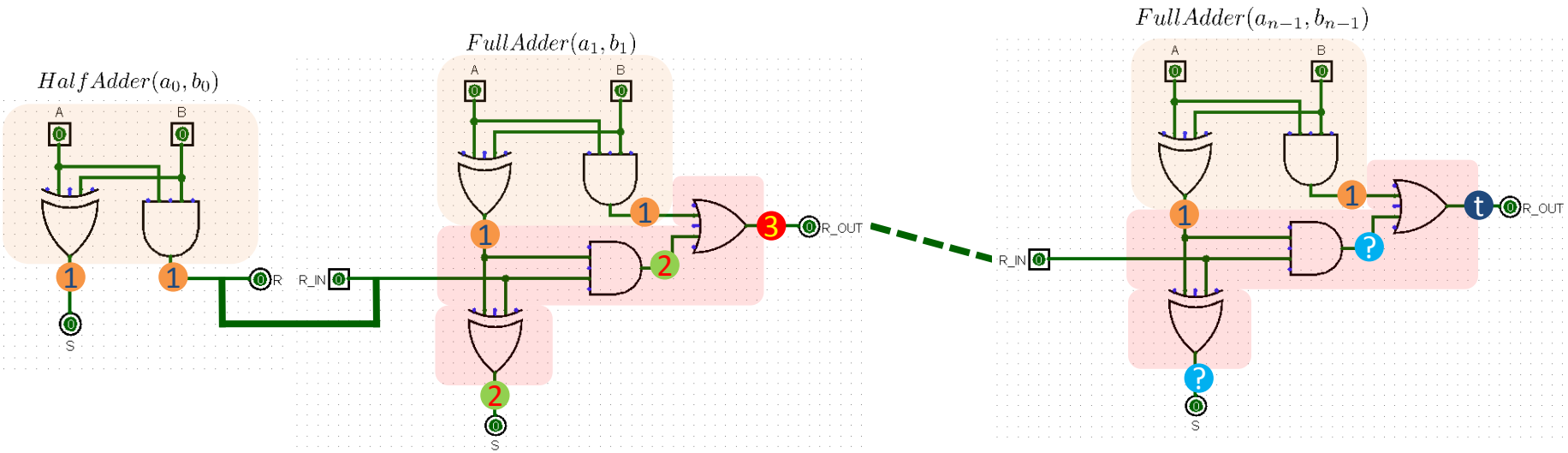

- Cammino critico ⓧ = segnale disponibile dopo x hop

- 1° livello di porte (e 1° riporto) (1) 1
- 2° riporto (+2) 2 3
- ...
- n° riporto (+2)

Totale: c=1+ 2(n-1) t

Esercizio 4

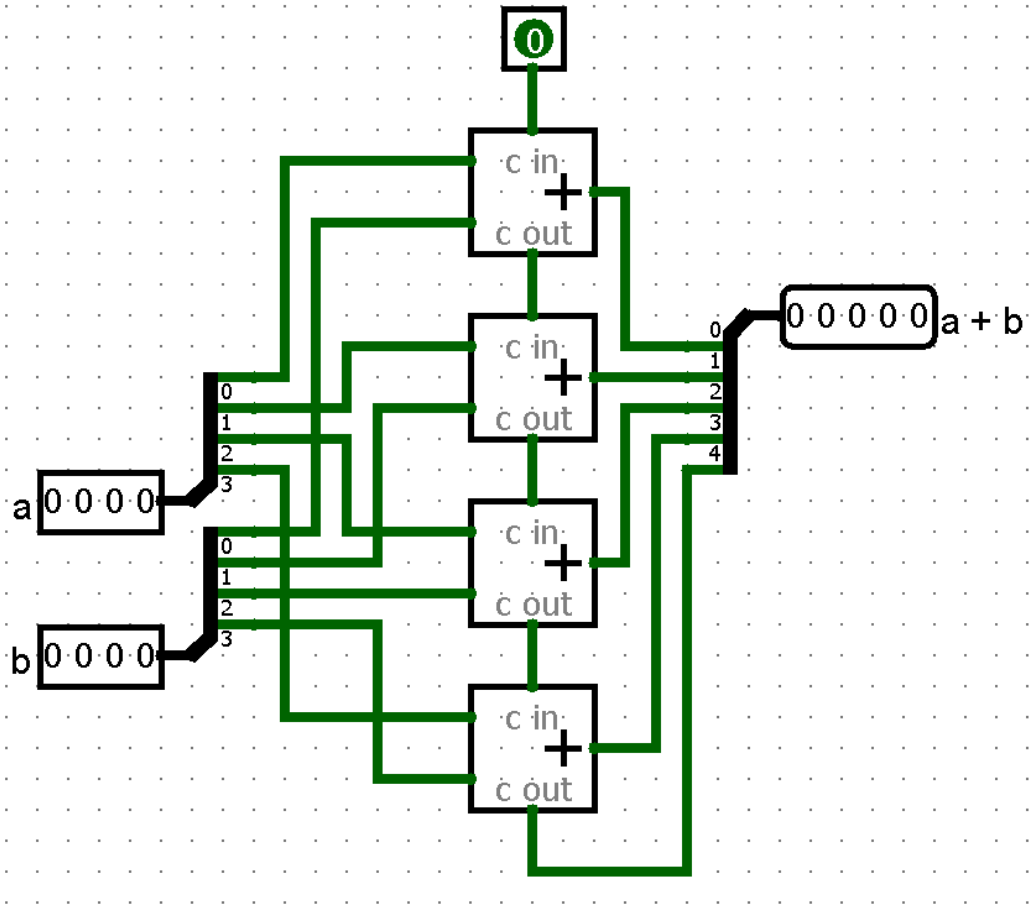

- Utilizzando solo moduli Adder

Cammino critico in questo caso? **1+2n**
(n=4 è numero di bit)

Esercizio 5

- Si realizzi il circuito che, a partire da un numero X in formato binario standard, fornisca in uscita il numero –X in complemento a 2

Laboratorio di Architetture degli Elaboratori I
Corso di Laurea in Informatica, A.A. 2019-2020
Università degli Studi di Milano